ابتدائية فرهي رشيد — السنـــة الدراسية 2018/2017

السنة الرابعة ابتدائي — المقاطعة ع 29 بالأخضـــــرية

امتحان الفصل الثالث المقترح في مادة التربية العلمية رقم 4

السؤال الأول : (3ن)

صنف الخواص الواردة في الجدول إلى " صحيحة " أو " خاطئة " :

الرقم	الهواء غازٌ	نوع العبارة
1	لا يتمـــــــــــــدد	.....
2	مـــــــــــــرن	.....
3	ينضَغِـــــــــــــط	.....
4	لـــــــــــــه وزنٌ	.....
5	ليست لـــــــه رائحـــــة	.....
6	ليست لـــــــه كتـــــلة	.....

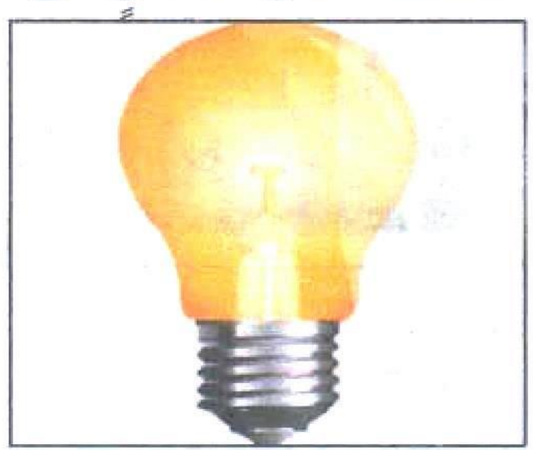

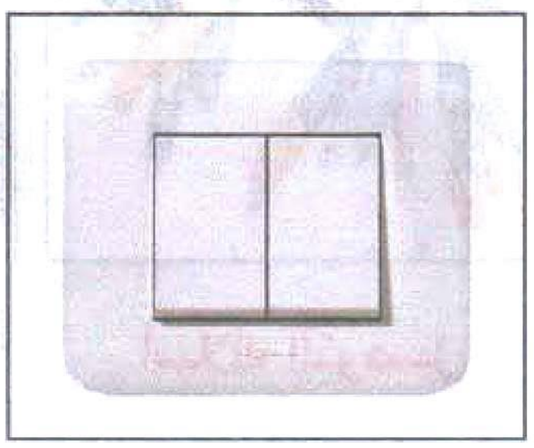

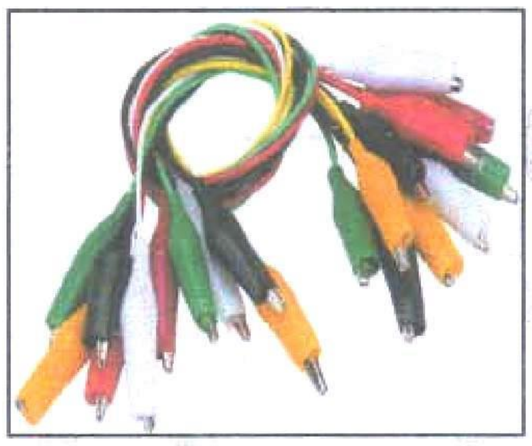

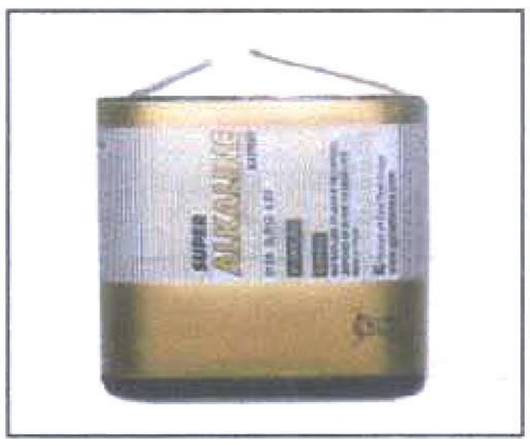

السِؤال الثاني : (2ن)

أعطِ اسما لكل عنصرٍ من عناصر الدارة الكهربائية :

....

....

السؤال الثالث

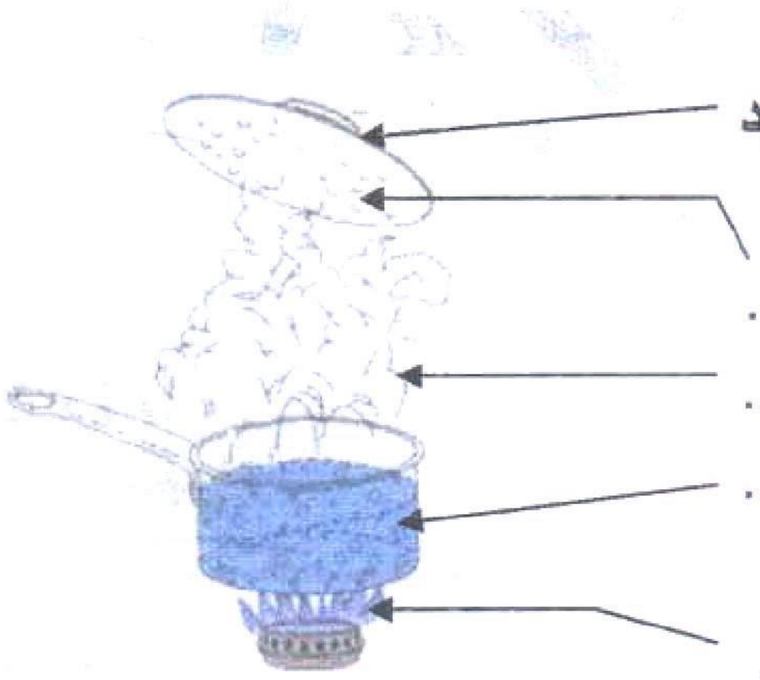

: (2ن)

لاحظ الرسم ثم اتمم الناقص من البيانات :

السِؤال الرابع : (3ن)

1/ أذكر خاصيتين للهواء .

أ) .....

ب) .....

2/ أذكر ثلاثة استعمالات للهواء .

أ) .....

ب) .....

ج) .....