ابتدائية فرهي رشيد — السنـــة الدراسية 2018/2017

السنة الرابعة ابتدائي — المقاطعة ع 29 بالأخضـــــرية

امتحان الفصل الثالث المقترح في مادة الجغرافيا رقم 2

السؤال الأول : (2,5ن)

ضع " صحيح " أو " خطأ " أما كل عبارة :

* تقام المحميات الطبيعية من أجل الوقاية و مكافحة أنواع التلوث .....
* المحميات المتواجدة بالجنوب هي محمية " القالة " و " ثنية الحد " .....
* تتربع الحظيرة الوطنية للتاسيلي على مساحةِ قدرها 720 هكتار .....
* المناخ هو السبب الرئيسي في وقوع الفيضانات .....
* البناء في المجاري المائية لا يعرقل من انسياب المياه .....
* وجود المصانع في وسط التجمعات السكنية خطر من المخاطر الكبرى .....

السِؤال الثاني : (3ن)

حاول التعرف على اسم كل محمية من خلال مشاهدتك للصورة :

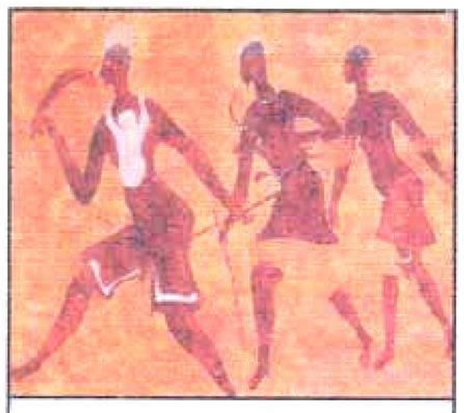

.....

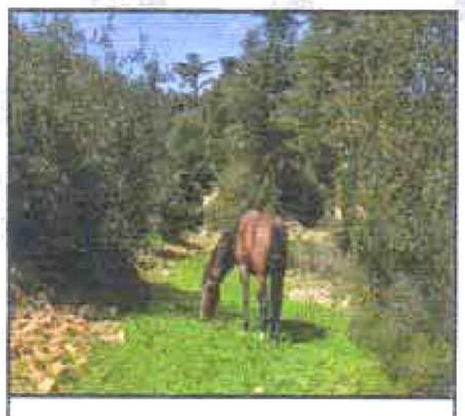

.....

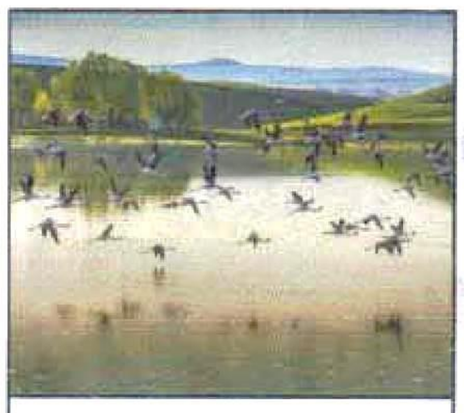

.....

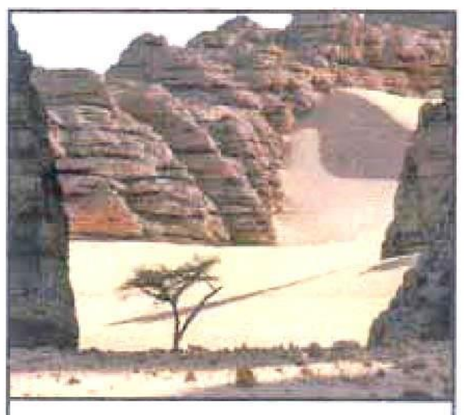

.....

السؤال الثالث : (2ن)

أربط بسهم كل محمية بمكان تواجدها :

محمية قورايـــــــة •	• جيـــــــجـــل
محمية الشريعـــــــة •	• تِيسَمْسِـــــــأت
محمية التـــــــاسيلي •	• الطـــــــارف
محمية ثنية الـــــــحد •	• بجـــــــاية
محمية القالـــــــة •	• البليـــــــدة
محميـــــــة تـــــــازة •	• إلـــــــيزي

السِؤال الرابع : (2,5ن)

تتعرض الجزائر من حين لأخر إلى مخاطر متنوعة أذكر أربع مخاطر تعرفها :

/1 ..... ، /2 .....

/3 ..... ، /4 .....

بالتوفيق